UČNI LIST NA TEMO PROGRAMOV

1. Maček bi želel zamijavkati . Pravilni progam obkroži. Ali je samo 1 pravilen, razloži zakaj tako meniš?

a)

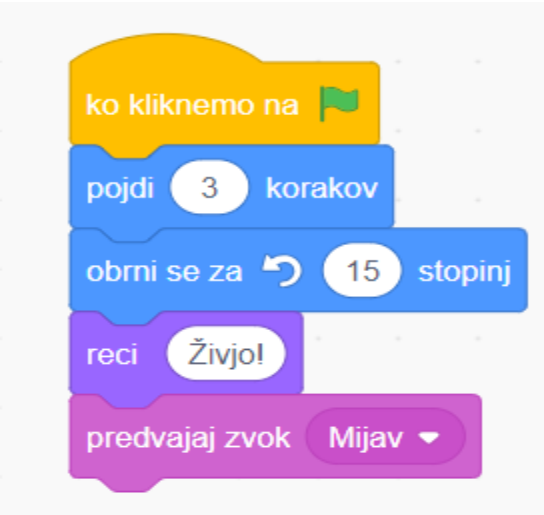

b)

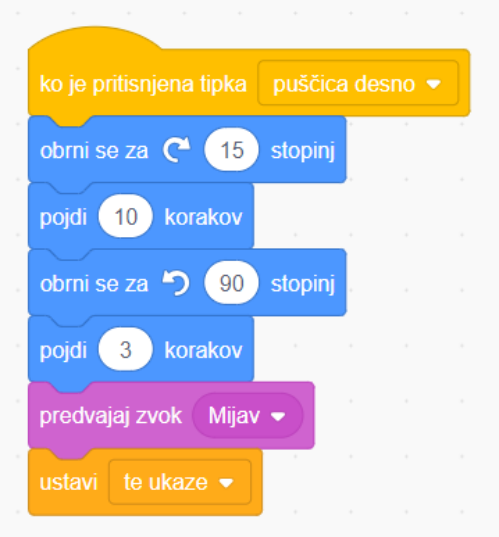

c)

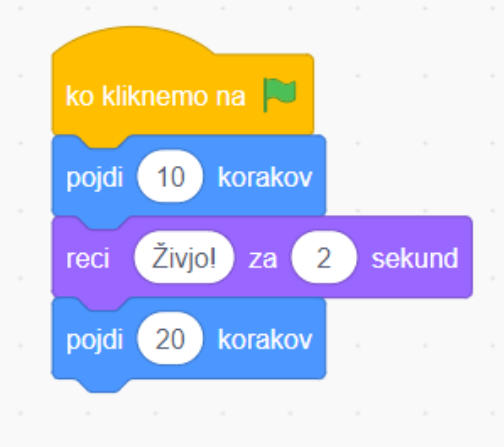

Razlaga:_____

_____

2.

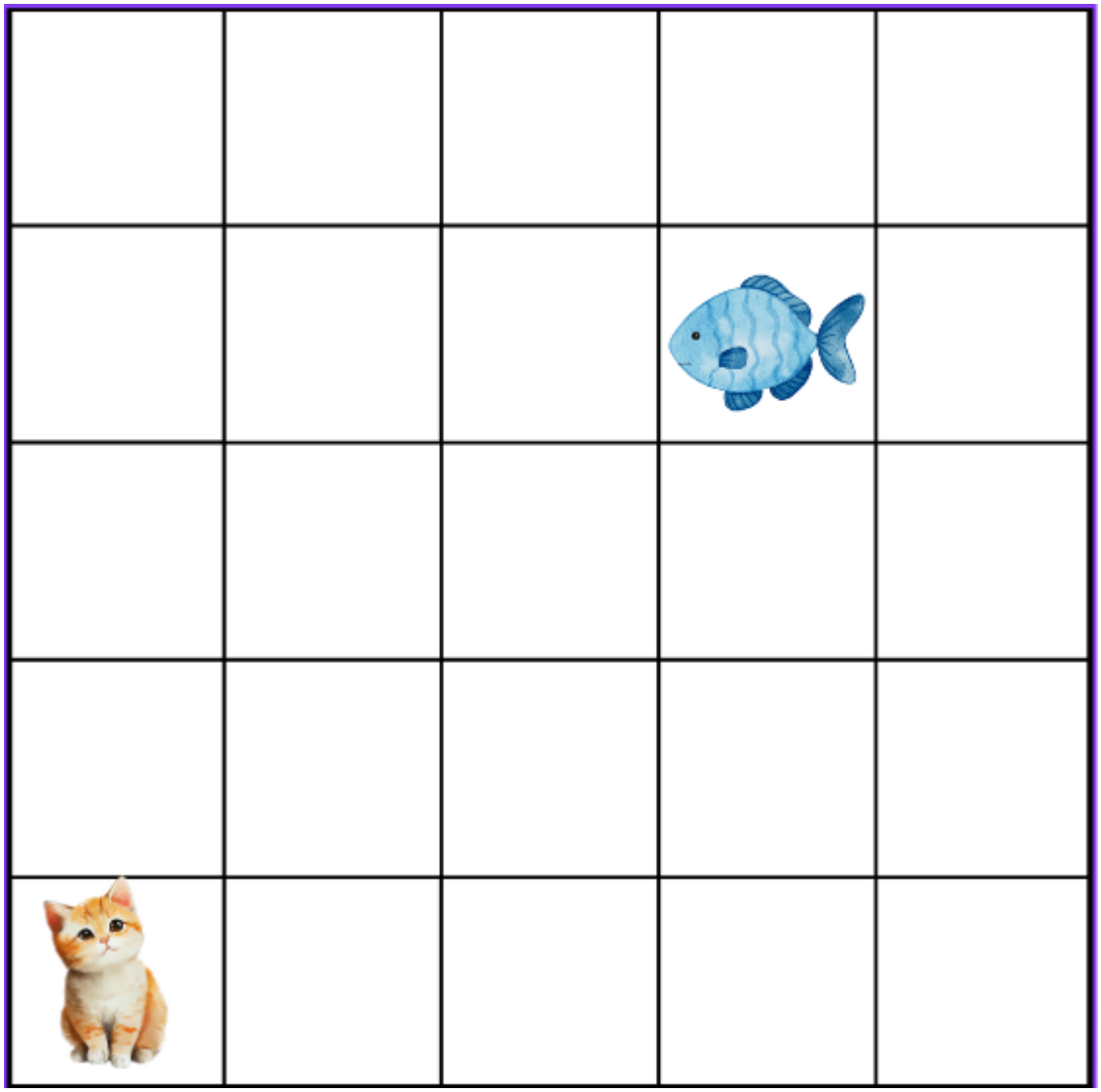

Maček bi rad prišel do ribe, ampak zaradi danega progama je žal neuspešen. Prečrtaj napačne korake ali dodaj pravilne in pomagaj mačku do ribe.

Program: 1. →

2. ↑

3. →

4. →

5. →
6. →
7. ↑
8. ↑
9. ↑
10. ←
11. ←

Ali je to edini program preko katerega lahko mačka pride do ribe? Če ne zapiši svoje zaporedje puščic oz. svoj program.

_____

_____

3. Kaj je računalniški program?

_____

_____

Kaj je programski jezik?

_____

_____

4.

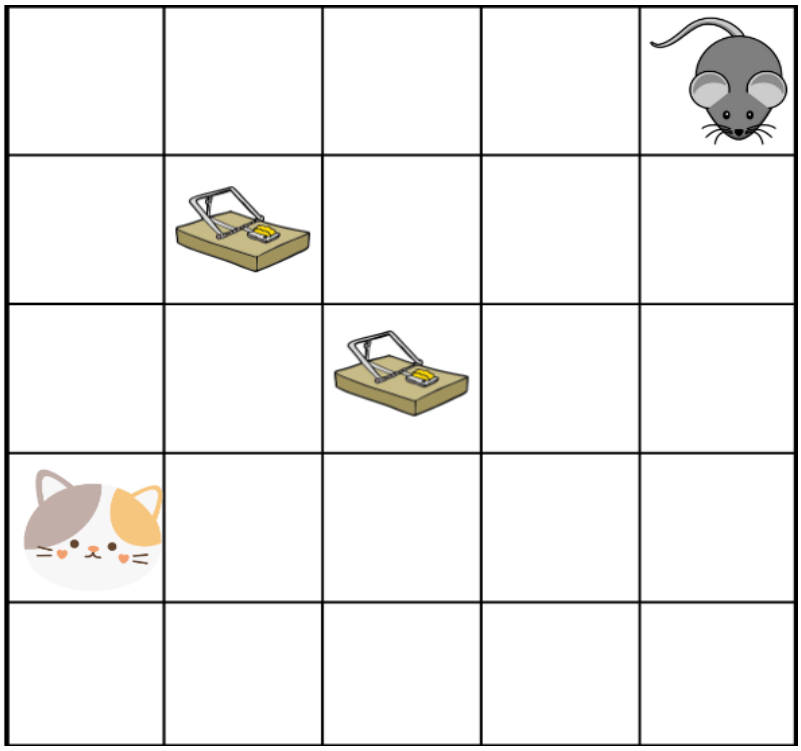

Zapiši pravilen vrstni red ukazov(ukazi se lahko ponovijo), ki bodo pripeljali mačka do svoje prijatelice miške. Maček se ne sme dotaknit mišjih pasti in na koncu maček prijatelico pozdravi.

Možni ukazi:

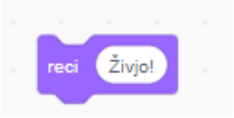

(1)

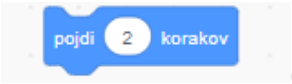

(2)

(3)

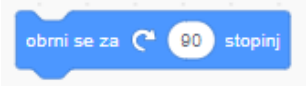

(4)

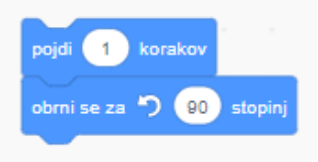

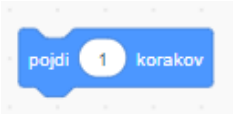

(5)

Zaporedje korakov(zapiši s številkami):_____